21 В каком из этих заданий присутствуют все эти фигуры?

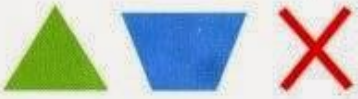

1

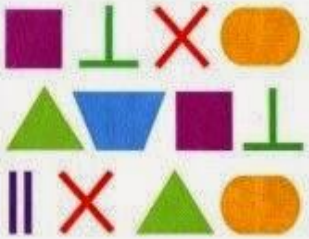

2

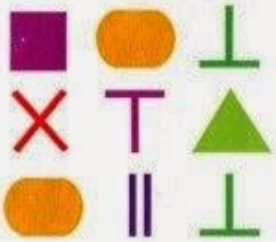

3

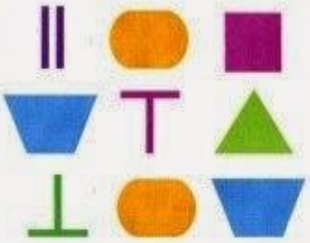

4

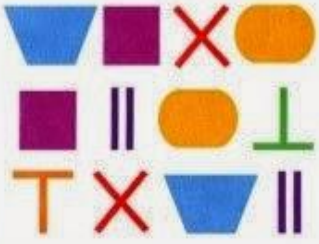

22 Выбери квадрат, в котором фигуры изображены точно так же.

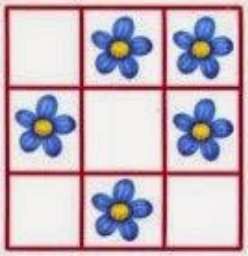

1

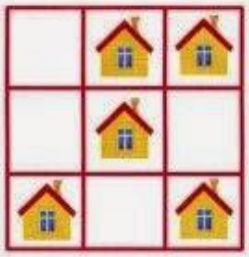

2

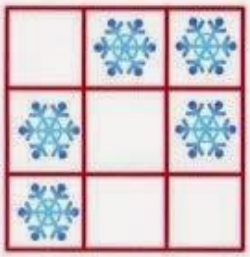

3

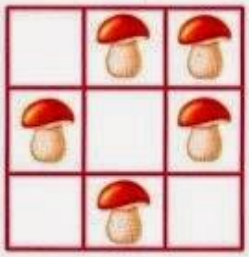

4

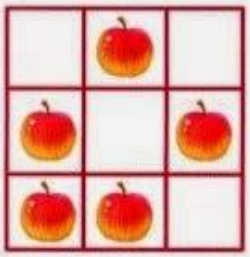

http://www.liveinternet.ru/users/maknika/

	2		4			7		9	
	9			6	5				1

1			4	5			8		
10		8		6		4		2	

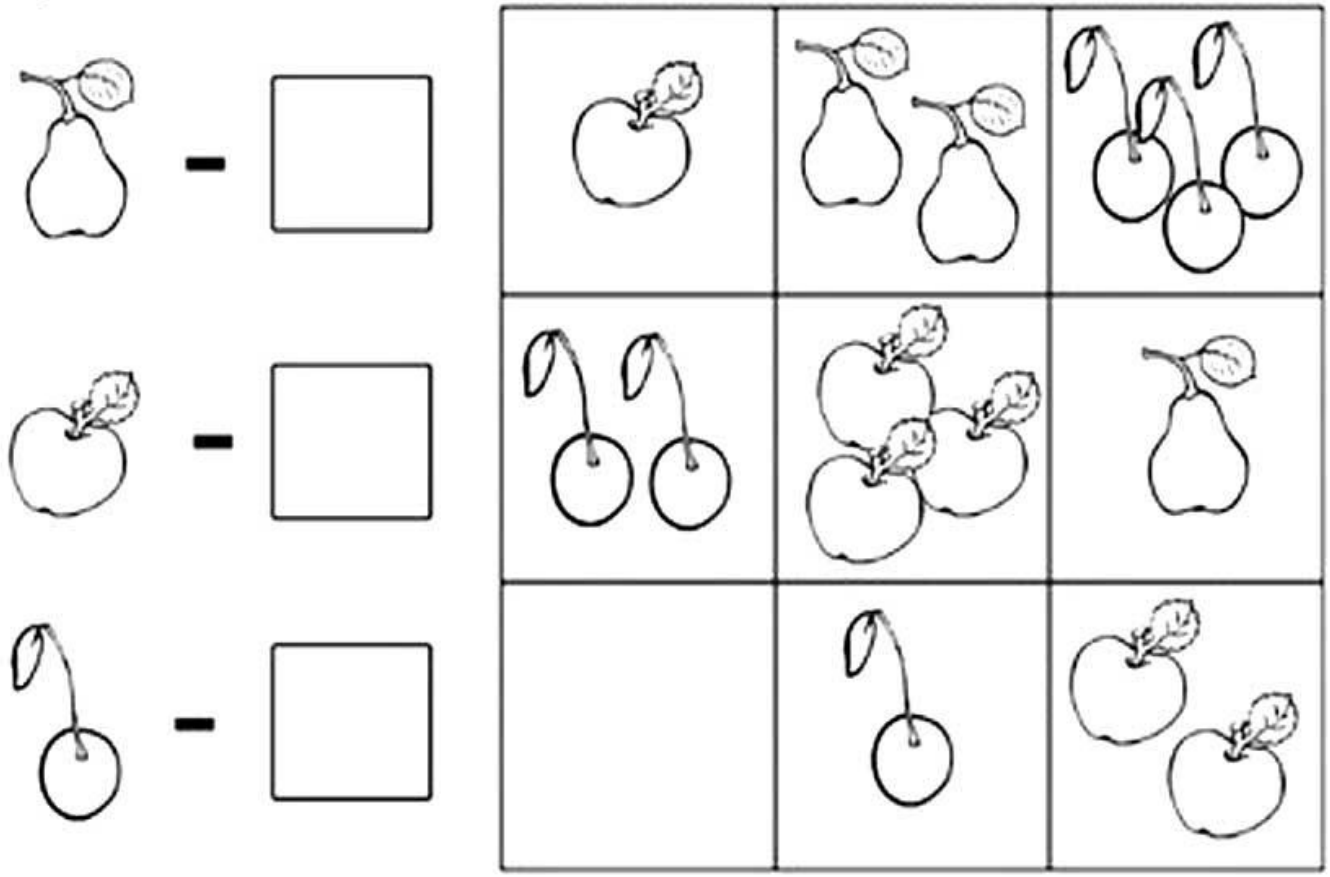

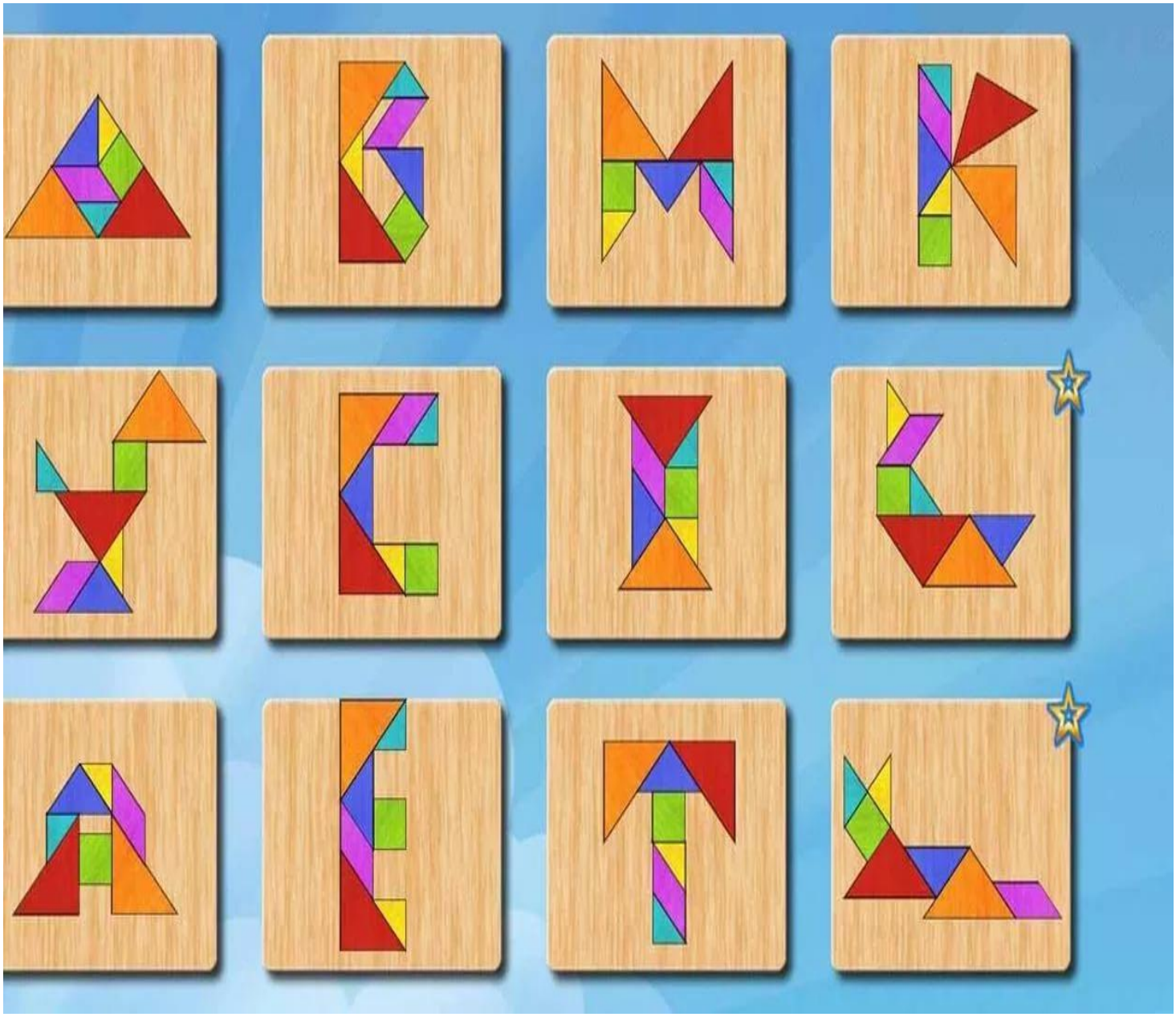

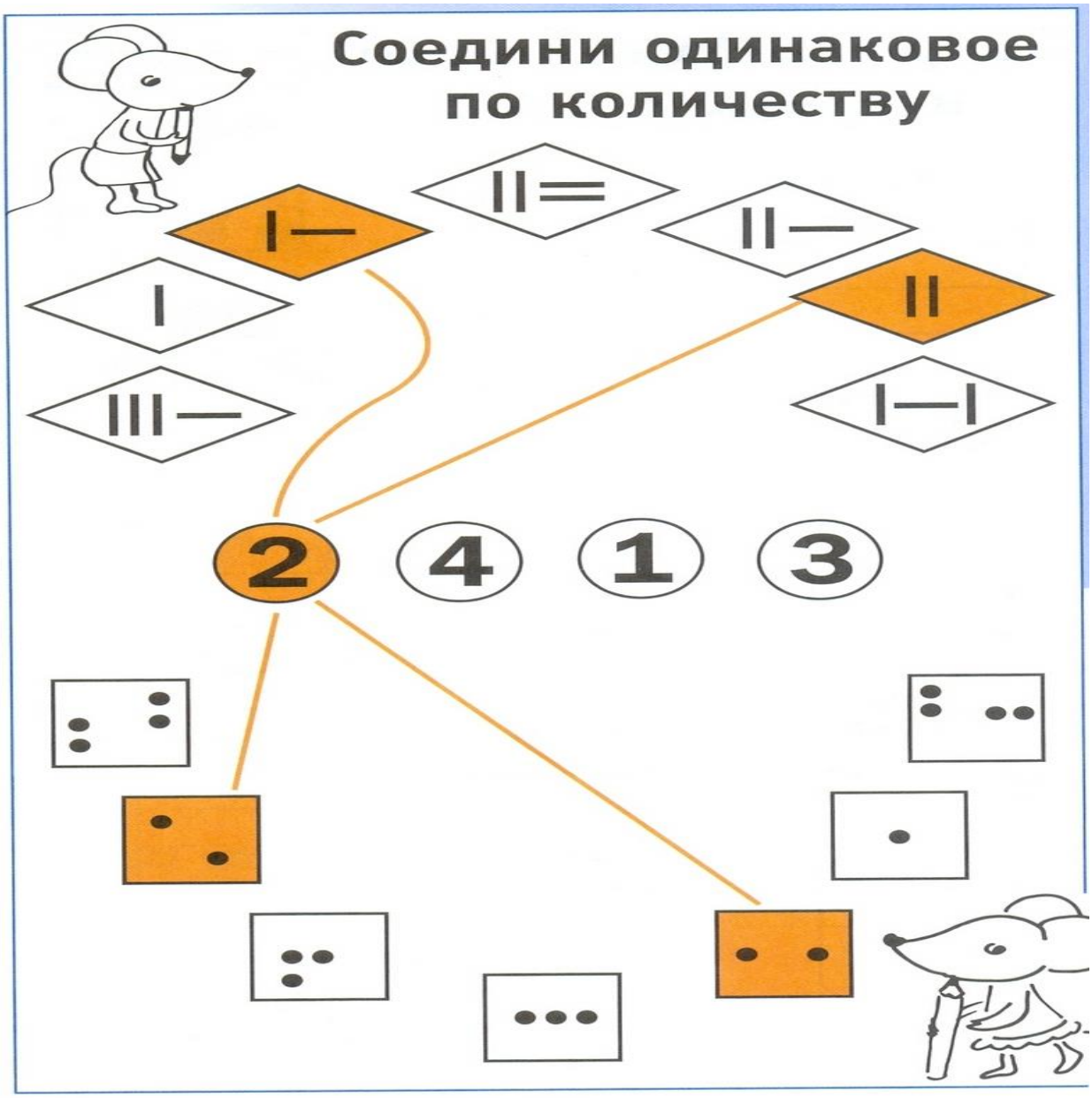

Нарисуй, что должно быть в пустой клетке. Сосчитай сколько всего:

Соедини одинаковое по количеству
I—
II=
II—
I
II
III—
I—I
2
4
1
3

Что умеют счетные палочки?

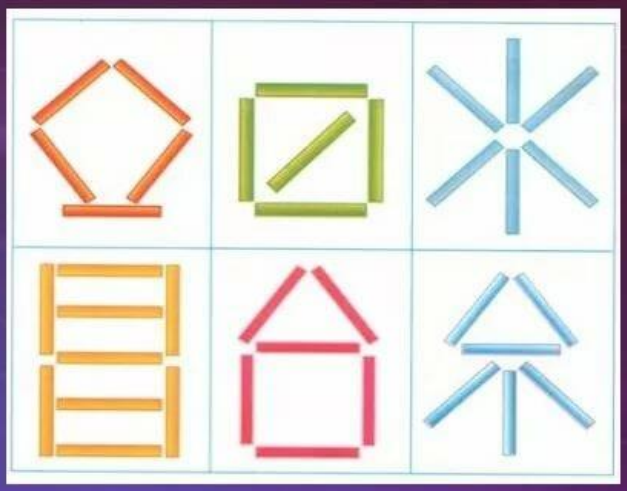

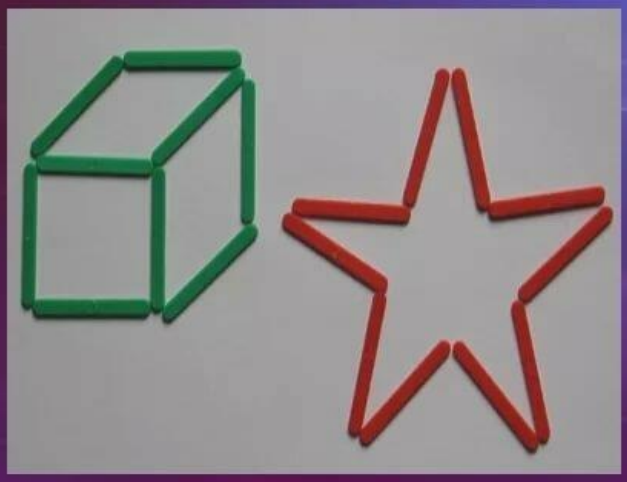

1)Задачи на построение простых фигур;
2)Задачи на построение сложных фигур;
3)Задачи на преобразование фигур (головоломки- добавь/убери палочки)

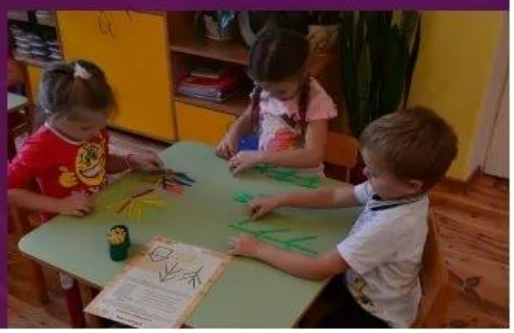

Какого человечка не хватает?

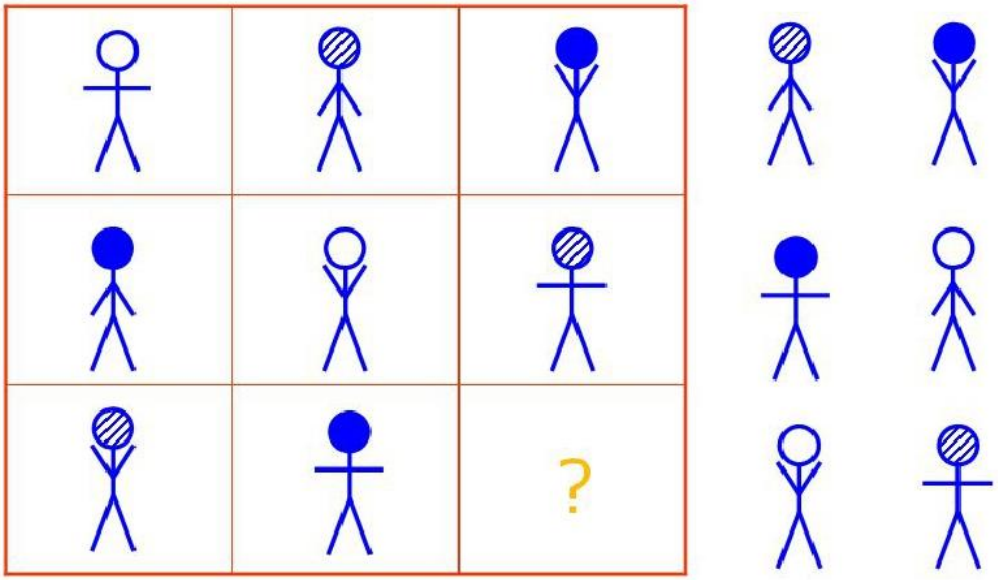

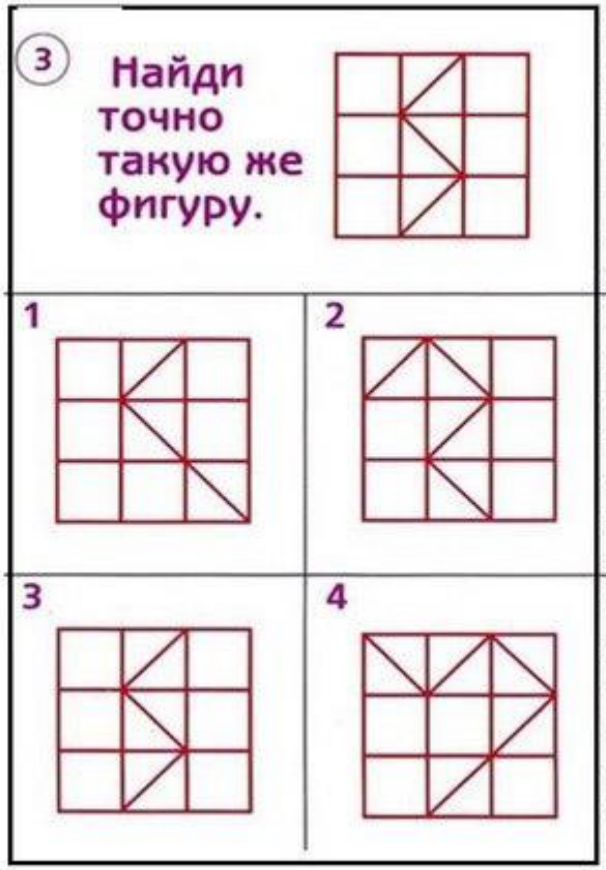
3

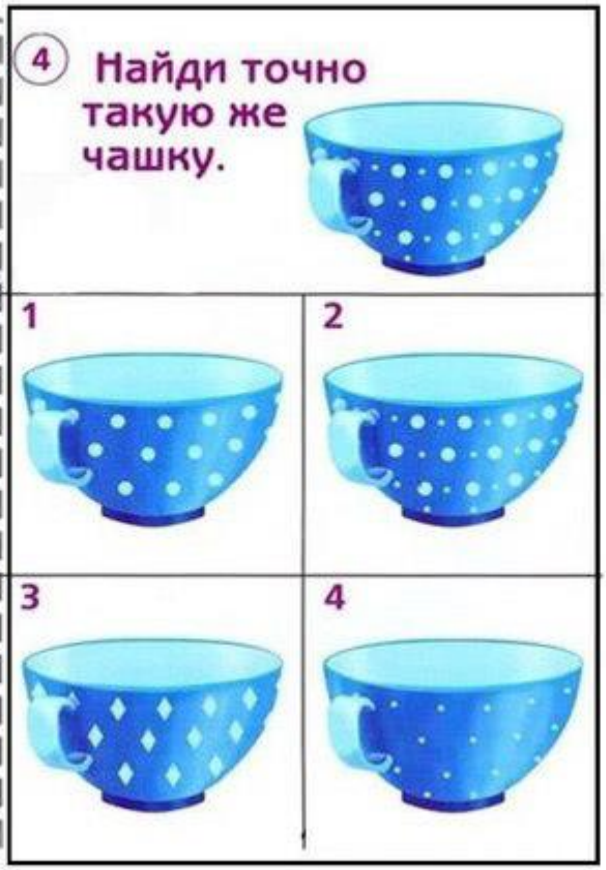

Найди точно такую же фигуру.
1
2
3
4

4

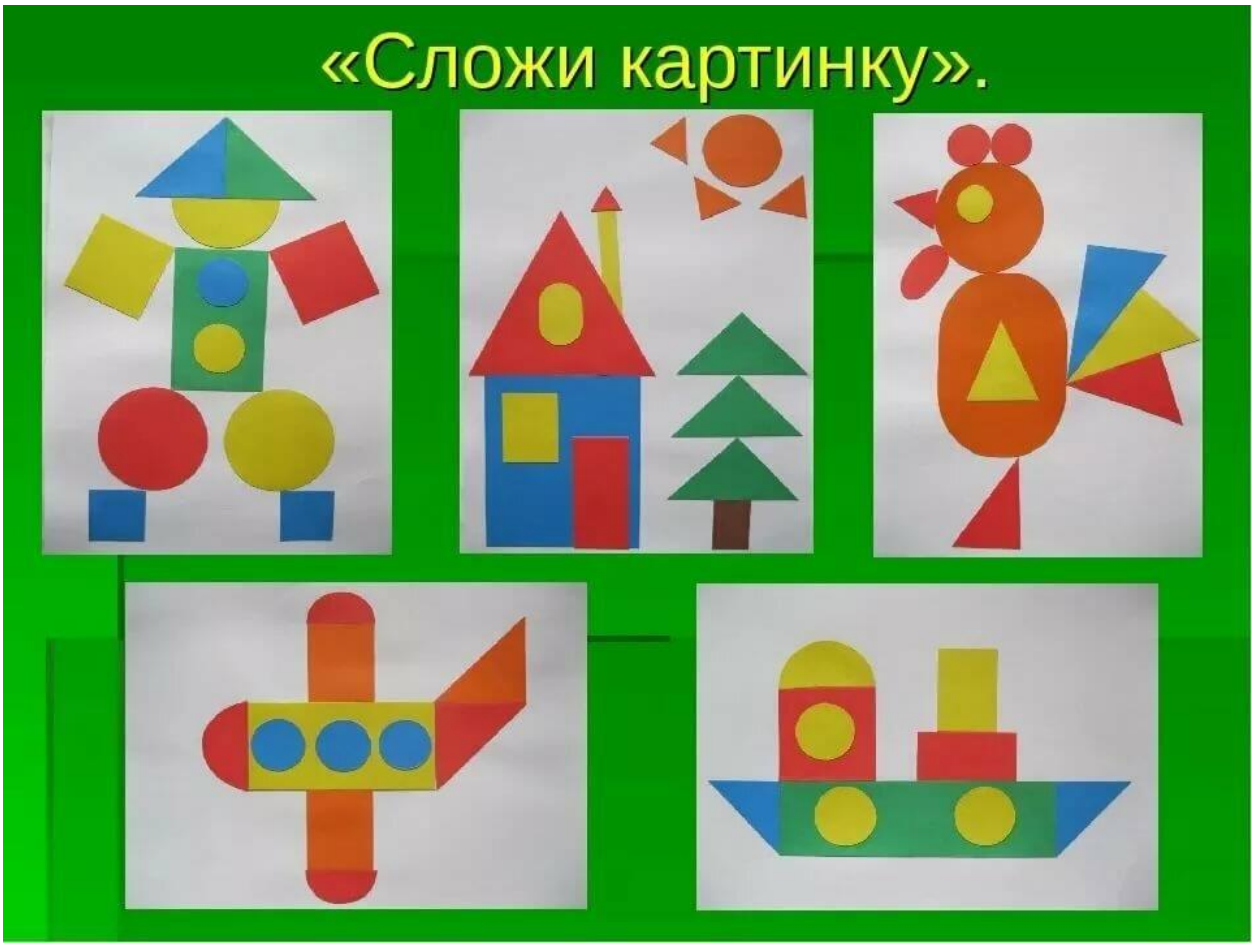

Найди точно такую же чашку.
1
2
3
4

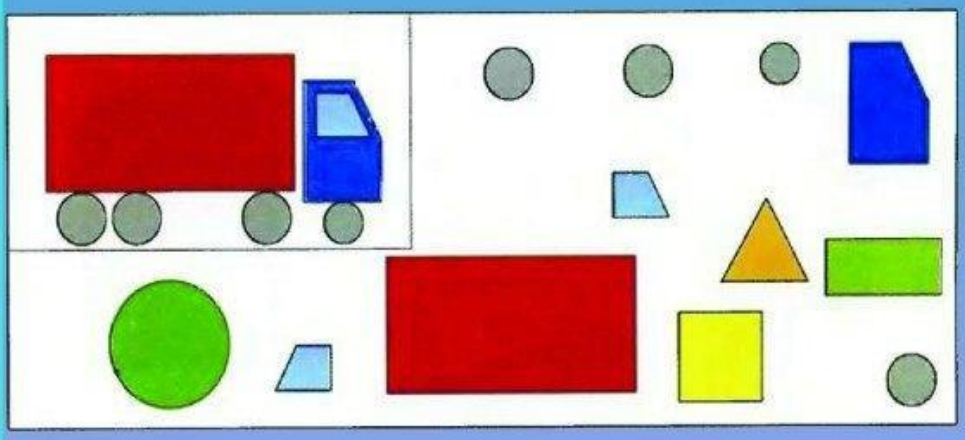

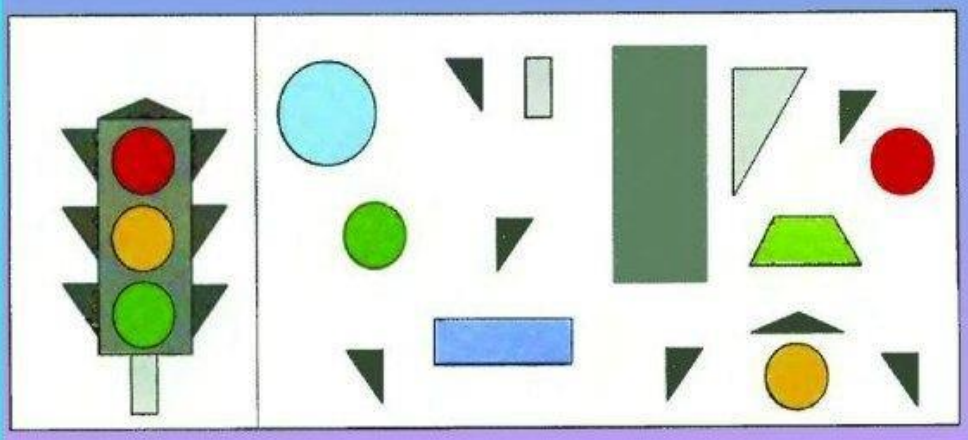

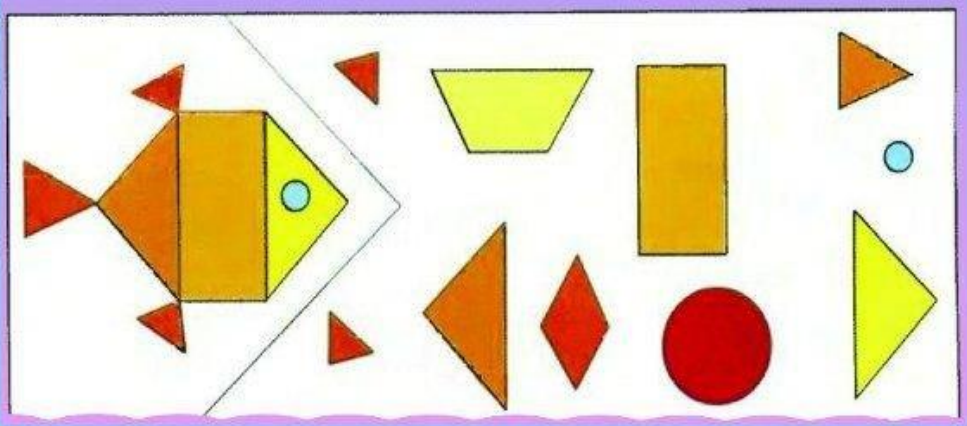

«Сложи картинку».

Выбери только те геометрические фигуры,
из которых состоят предметы.